Решение всех прототипов №23. Часть 1

1 Отрезки AB и DC лежат на параллельных прямых, а отрезки AC и BD пересекаются в точке M. Найдите MC, если $AB = 16$, $DC = 24$, $AC = 25$.

2 Прямая, параллельная стороне AC треугольника ABC, пересекает стороны AB и BC в точках M и N соответственно. Найдите BN, если $MN = 12$, $AC = 42$, $NC = 25$.

3 Катеты прямоугольного треугольника равны 21 и 28. Найдите высоту, проведённую к гипотенузе.

4 Катет и гипотенуза прямоугольного треугольника равны 16 и 34. Найдите высоту, проведённую к гипотенузе.

5 Точка H является основанием высоты, проведённой из вершины прямого угла B треугольника ABC к гипотенузе AC. Найдите AB, если $AH = 6$, $AC = 24$.

6 Прямая, параллельная основаниям трапеции $ABCD$, пересекает её боковые стороны AB и CD в точках E и F соответственно. Найдите длину отрезка EF, если $AD = 42$, $BC = 14$, $CF : DF = 4 : 3$.

7 Найдите боковую сторону AB трапеции $ABCD$, если углы ABC и BCD равны соответственно 60° и 135°, а $CD = 36$.

8 Биссектриса угла A параллелограмма $ABCD$ пересекает сторону BC в точке K. Найдите периметр параллелограмма, если $BK = 10$, $CK = 18$.

9 Биссектрисы углов A и B при боковой стороне AB трапеции $ABCD$ пересекаются в точке F. Найдите AB, если $AF = 32$, $BF = 24$.